Nom:

La tasse à mesurer

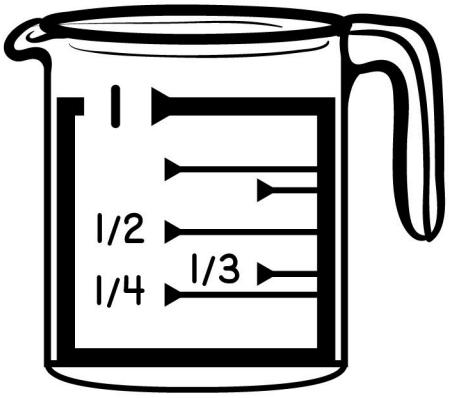

Observe la tasse à mesurer de droite.
Ensuite, **complète** les équations ci-dessous.

a)

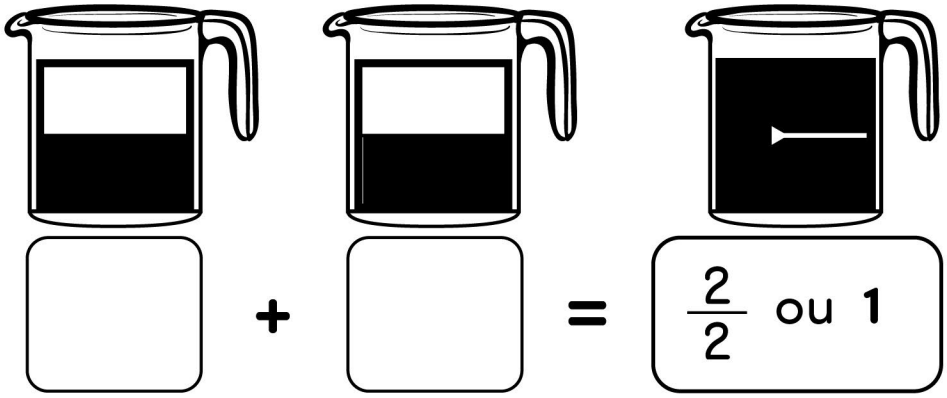

La tasse est divisée en **deux** parties égales.

b)

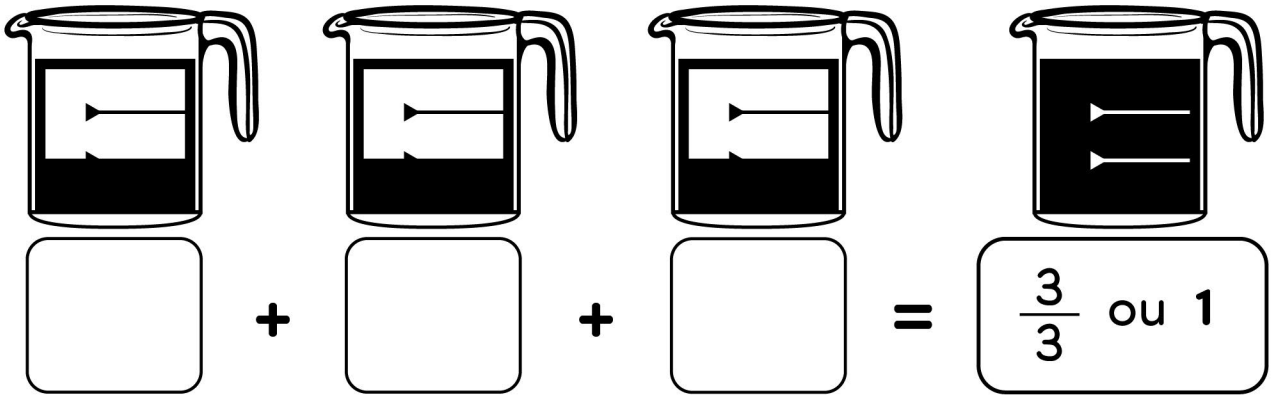

La tasse est divisée en **trois** parties égales.

c)

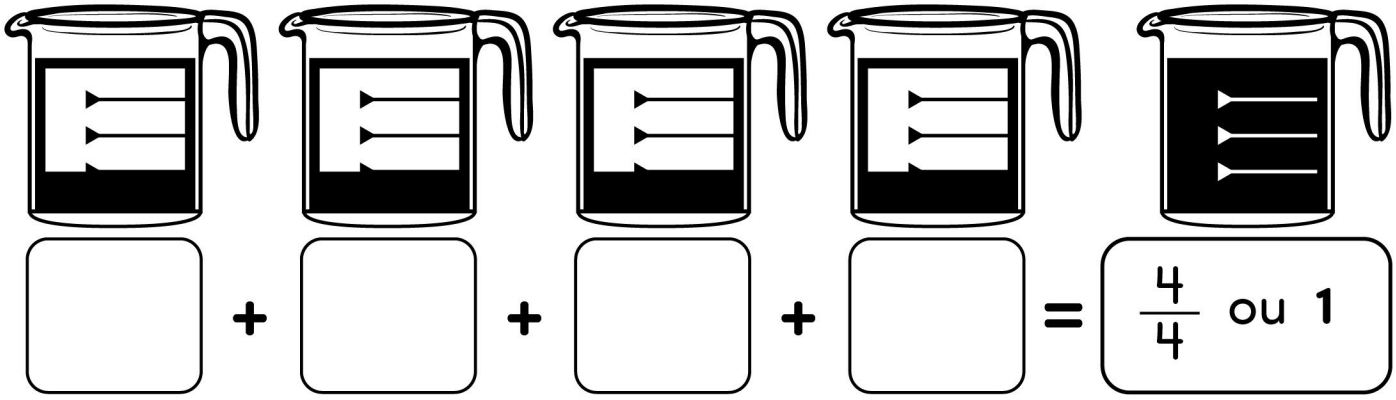

La tasse est divisée en **quatre** parties égales.

Illustrations: ©Amélie Pepin — www.ameliepepin.com